




IZENA:.....

Zenbatu txoriak kabian utzitako arraultz guztiak







IZENA:



Modeloa behatuz gehitu txori guztiak


	
$2 + 2 = 4$	




	
..... + =	

	
..... + =	

	
..... + =	

	
..... + =	

	
..... + =	